EXERCICE 3.1

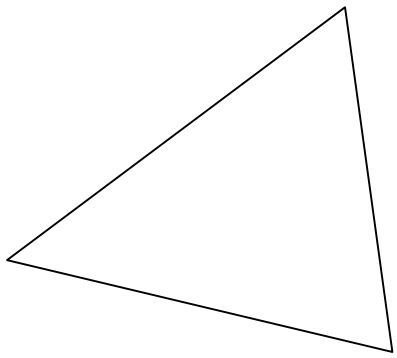

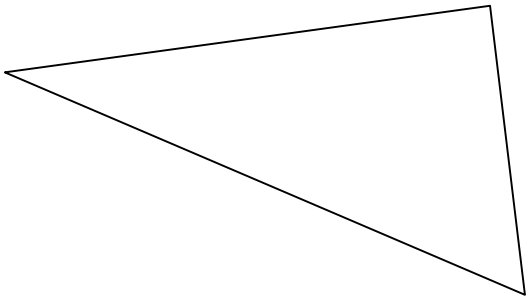

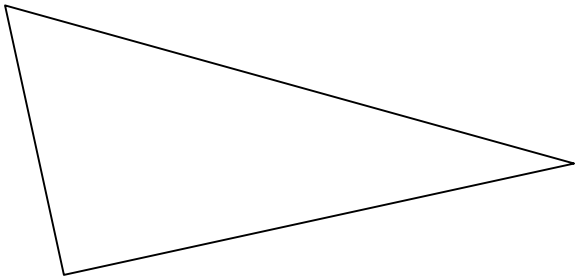

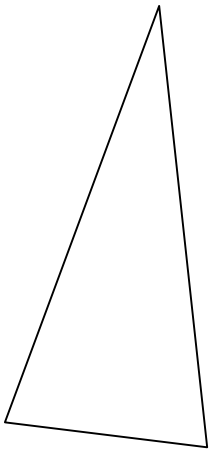

Construire les cercle circonscrits à ces 4 triangles.

EXERCICE 3.2

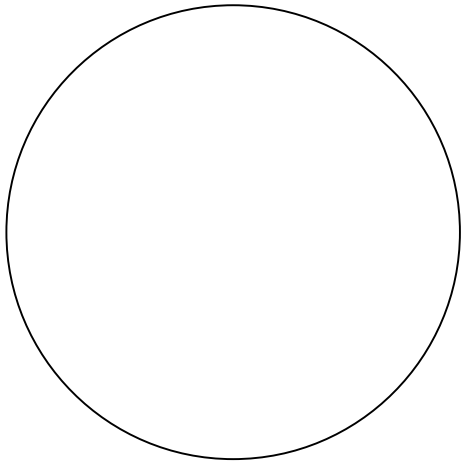

Retrouver le centre de ce cercle :

EXERCICE 3.3

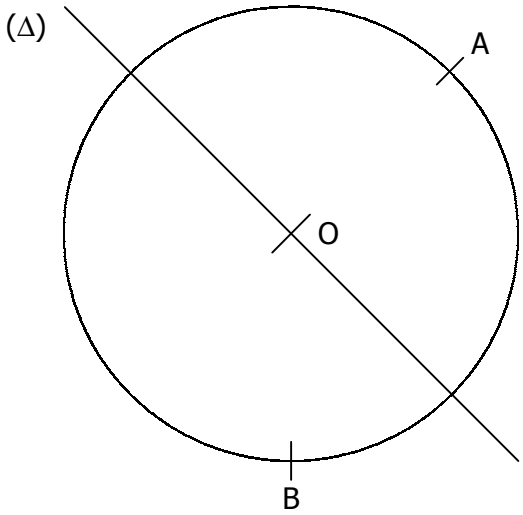

Placer le point C pour que le cercle soit circonscrit au triangle, sachant que (Δ) est la médiatrice du côté [BC] :

EXERCICE 3.4

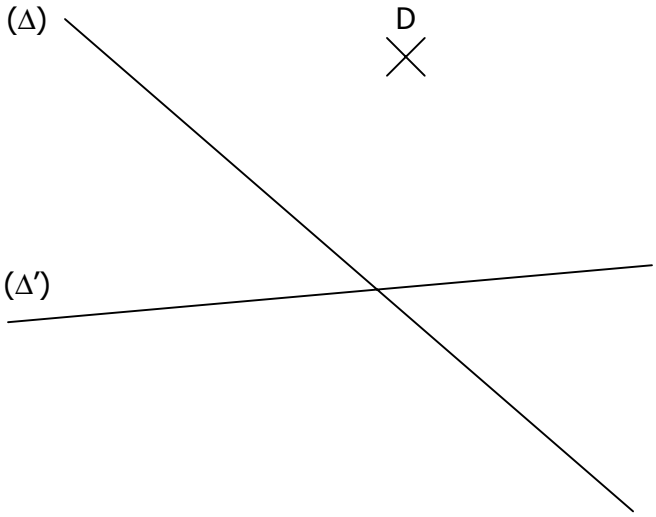

Construire le triangle DEF dont (Δ) et (Δ') sont des médiatrices :